KOLIK JE 5 A KOLIK JE 6?

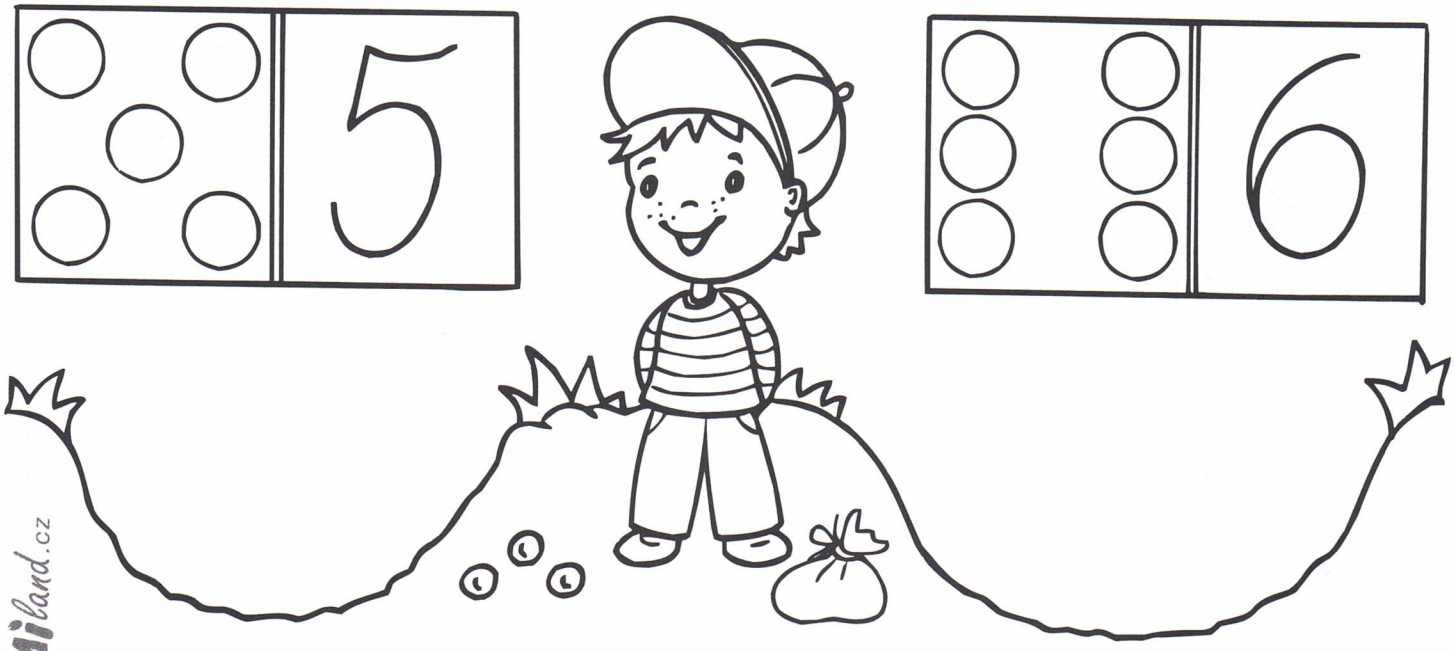

NOMIland.cz

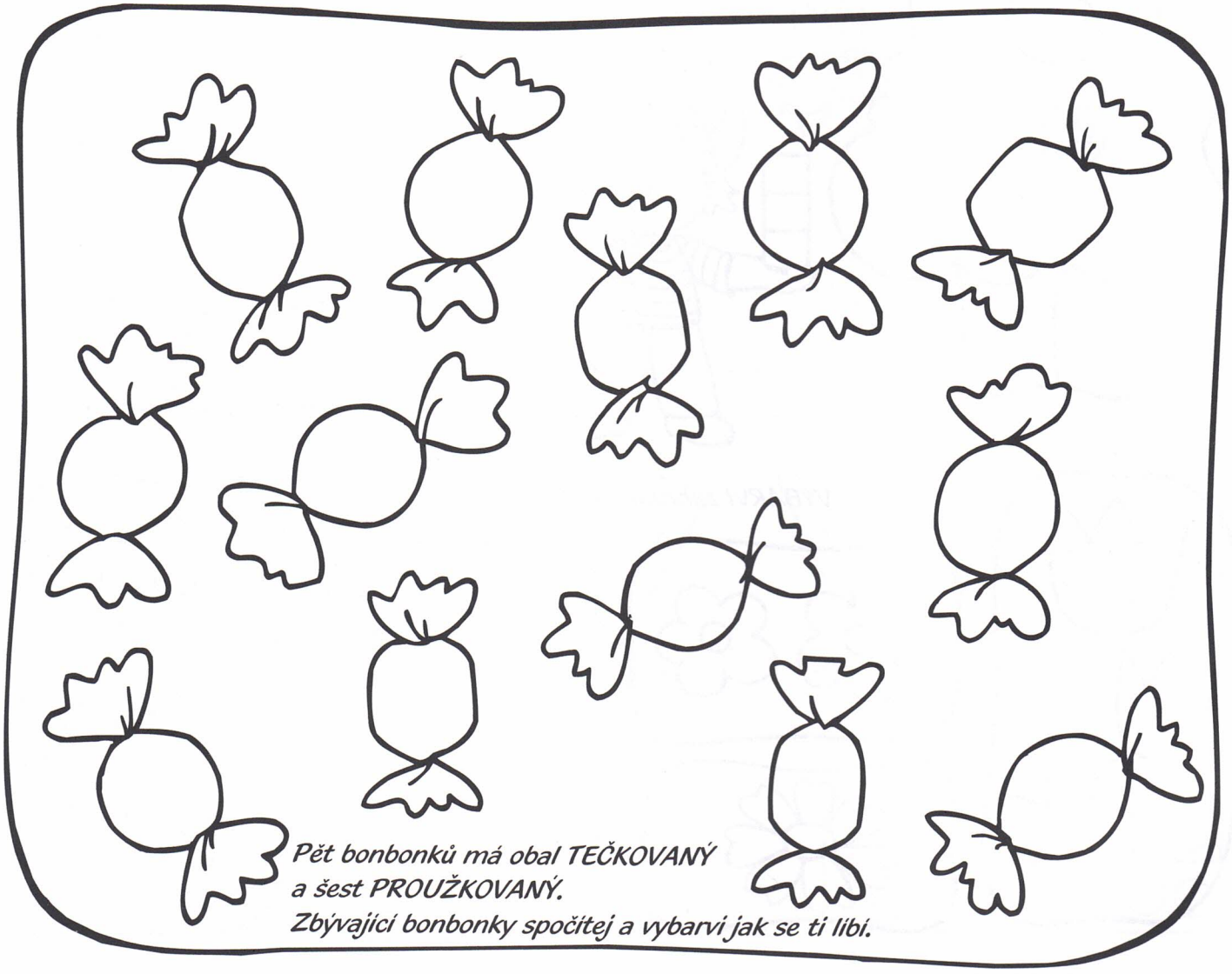

Do jedné jamky nakresli 5 kuliček, do druhé 6.

Pět bonbonků má obal TEČKOVANÝ a šest PROUŽKOVANÝ. Zbývající bonbonky spočítej a vybarvi jak se ti líbí.

- *Prohlubovat poznatky o počtu předmětů od 1 - 6.*